ESCUELA BÁSICA MUNICIPAL N° 1369
COLEGIO ALCÁZAR
Av. Parque Central Poniente N°500 - Maipú
Fono: 22 585 23 05 – email: contacto@colegioalcazar.cl

Guía de: Matemática

Nivel: 1ero Básico	**Unidad**: 1	**Clase**: Viernes 7 de mayo	**Nº de la Guía**: 6

Objetivo: **Reconocer el número 10**

Presentación: **En esta guía se introduce el concepto de unidad y decena, entendiendo que 10 unidades equivale a 1 decena**

Actividades:

SITUACIÓN INICIAL: Recordemos como se leen los números:

1	2	3	4	5	6	7	8	9	10

1.

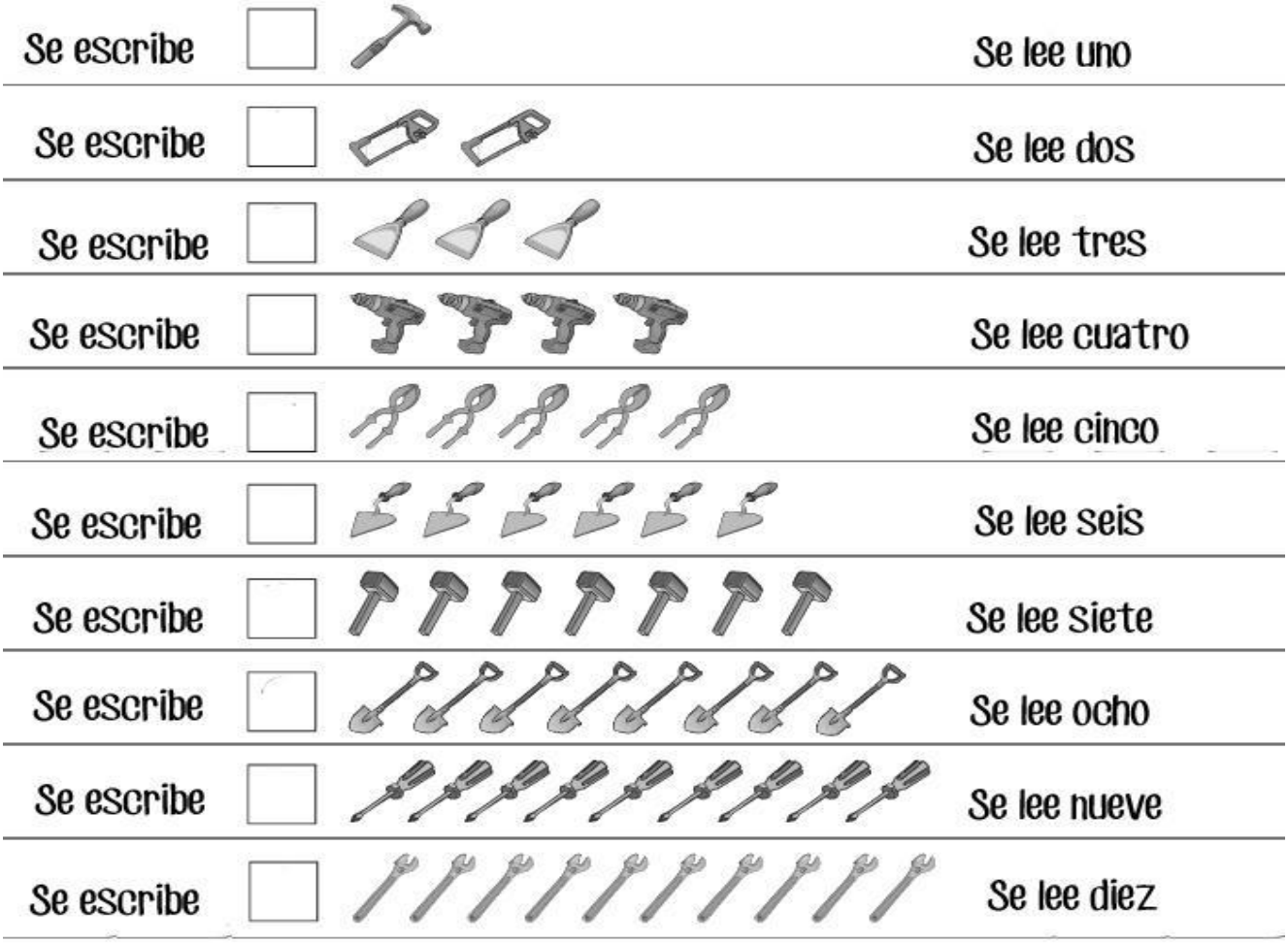

Completa la siguiente información en base a las cantidades representadas:

ZONA DE APRENDIZAJE

"Una colección de 10 elementos o 10 unidades es igual a un grupo de diez, también conocido como decena".

III.- ZONA DE EJERCICIOS

1.-

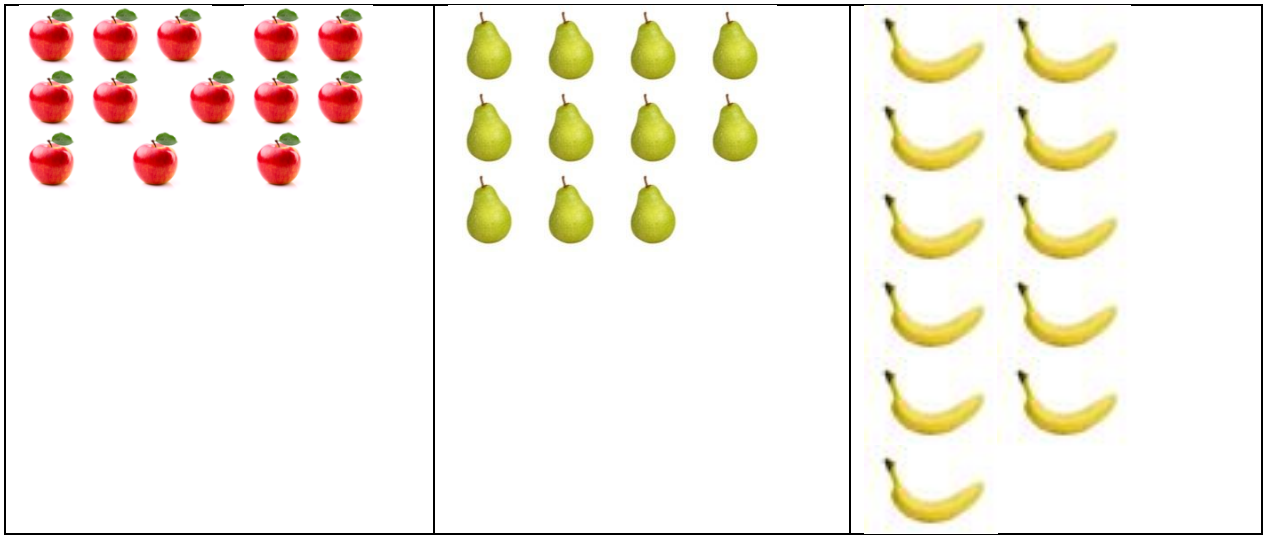

Encierra un conjunto de 10 elementos en cada caso.

2.-

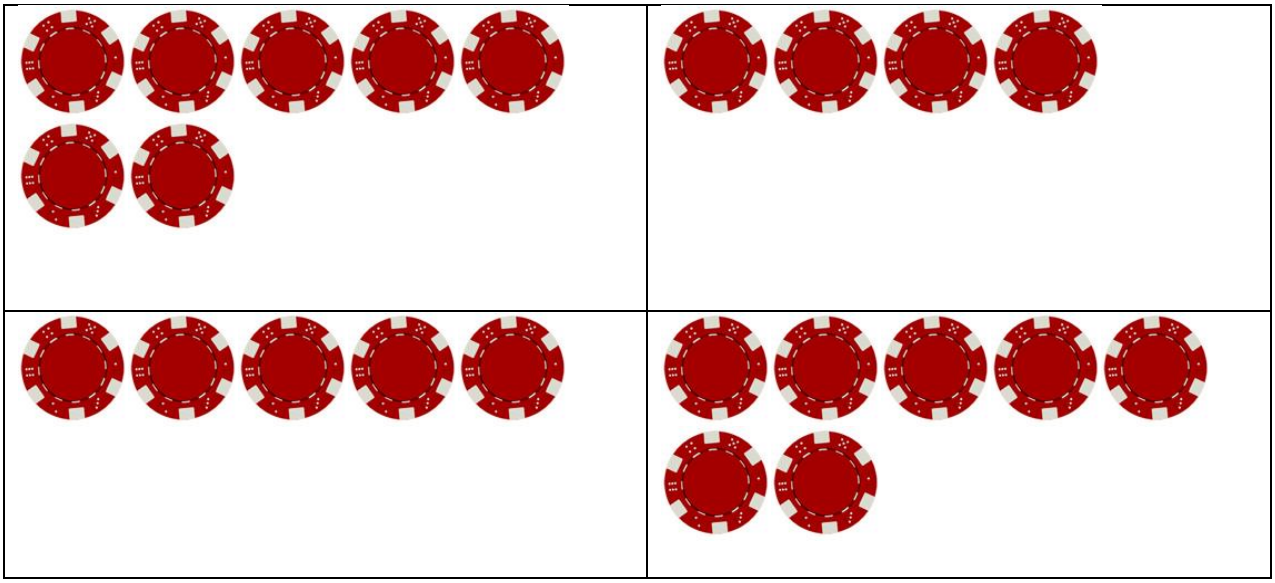

Dibuja las fichas que faltan para completar un conjunto de 10 elementos en cada cuadro.

3.-

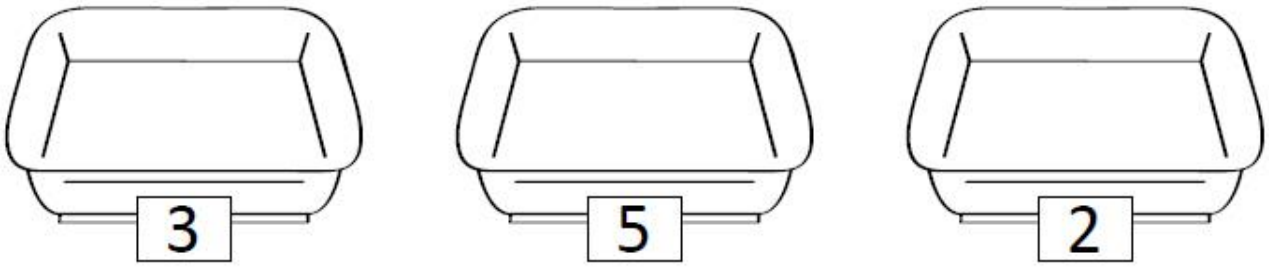

Dibuja pelotas para completar 10

4.-

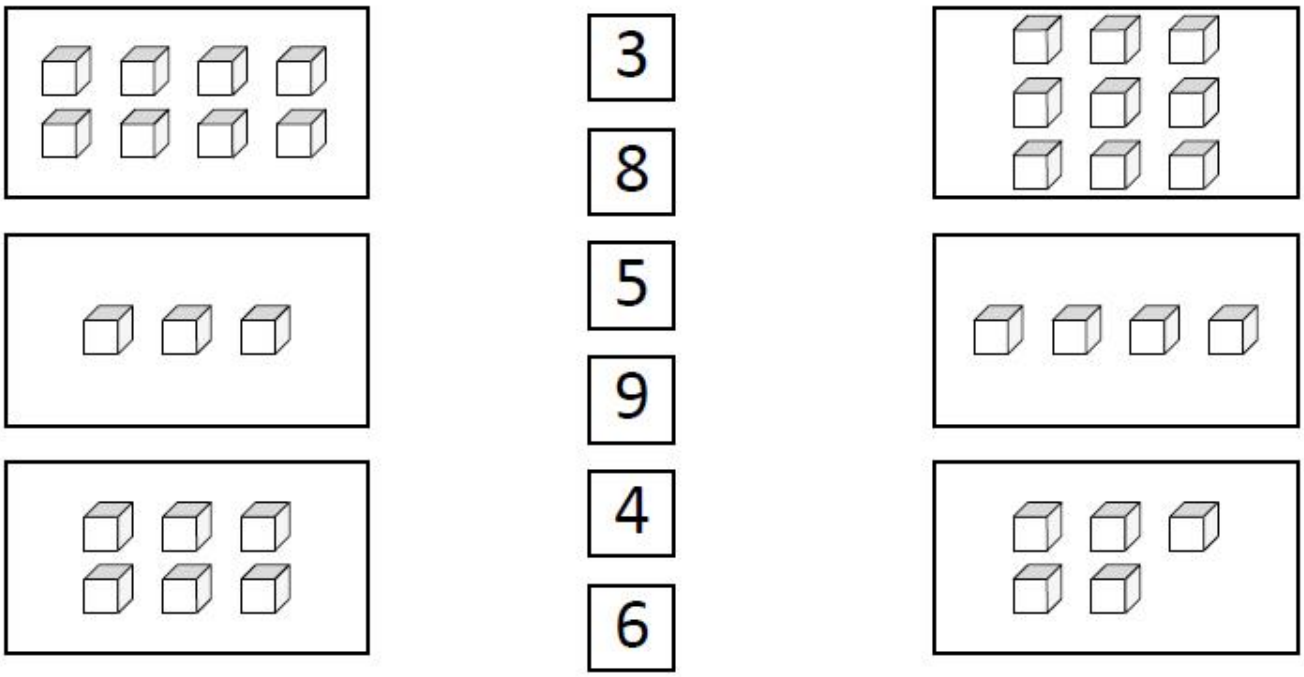

Cuenta los cubitos y únelos con una línea, según el número correspondiente.

ZONA DE APRENDIZAJE

"10 elementos equivalen a una decena o 10 unidades es igual una decena"
Observa las distintas representaciones:

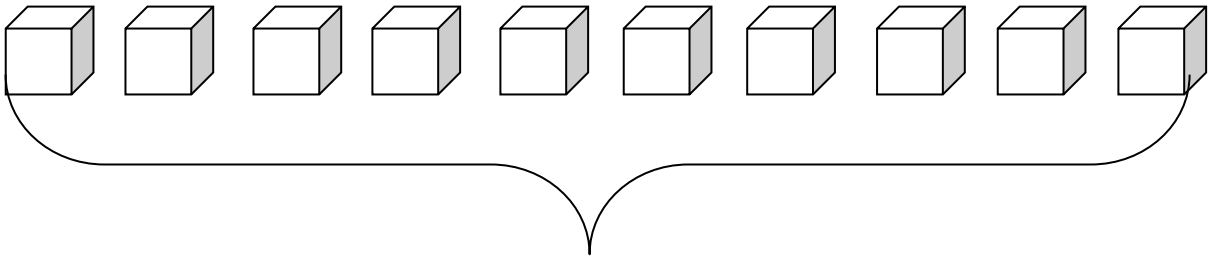

10 unidades = 1 decena

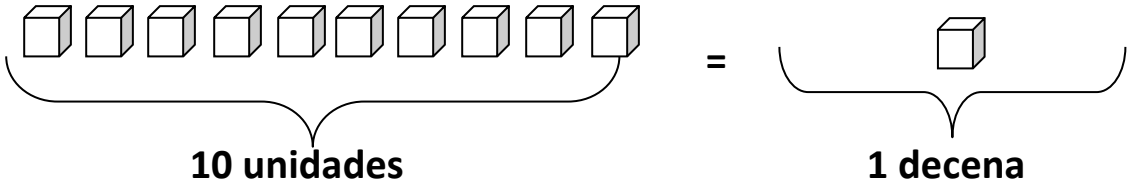

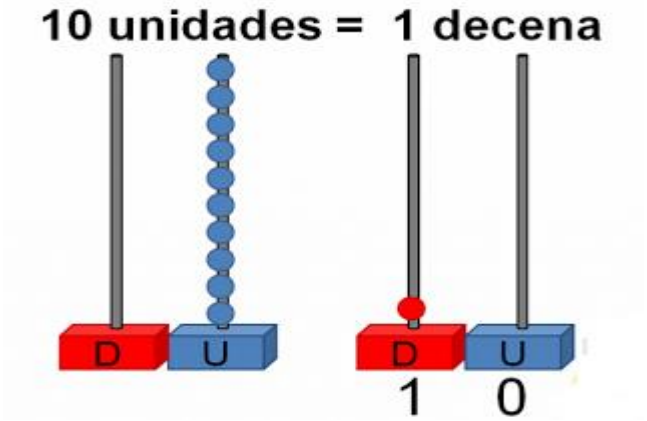

ZONA DE EJERCICIOS

1.

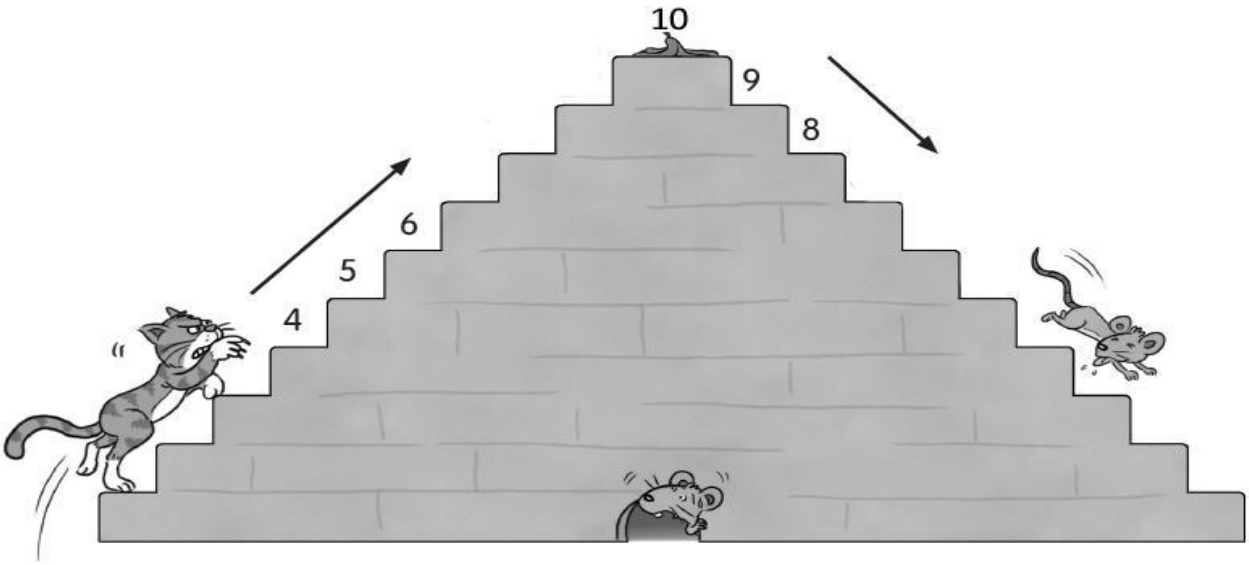

Completa cada secuencia con los números que faltan.

2.

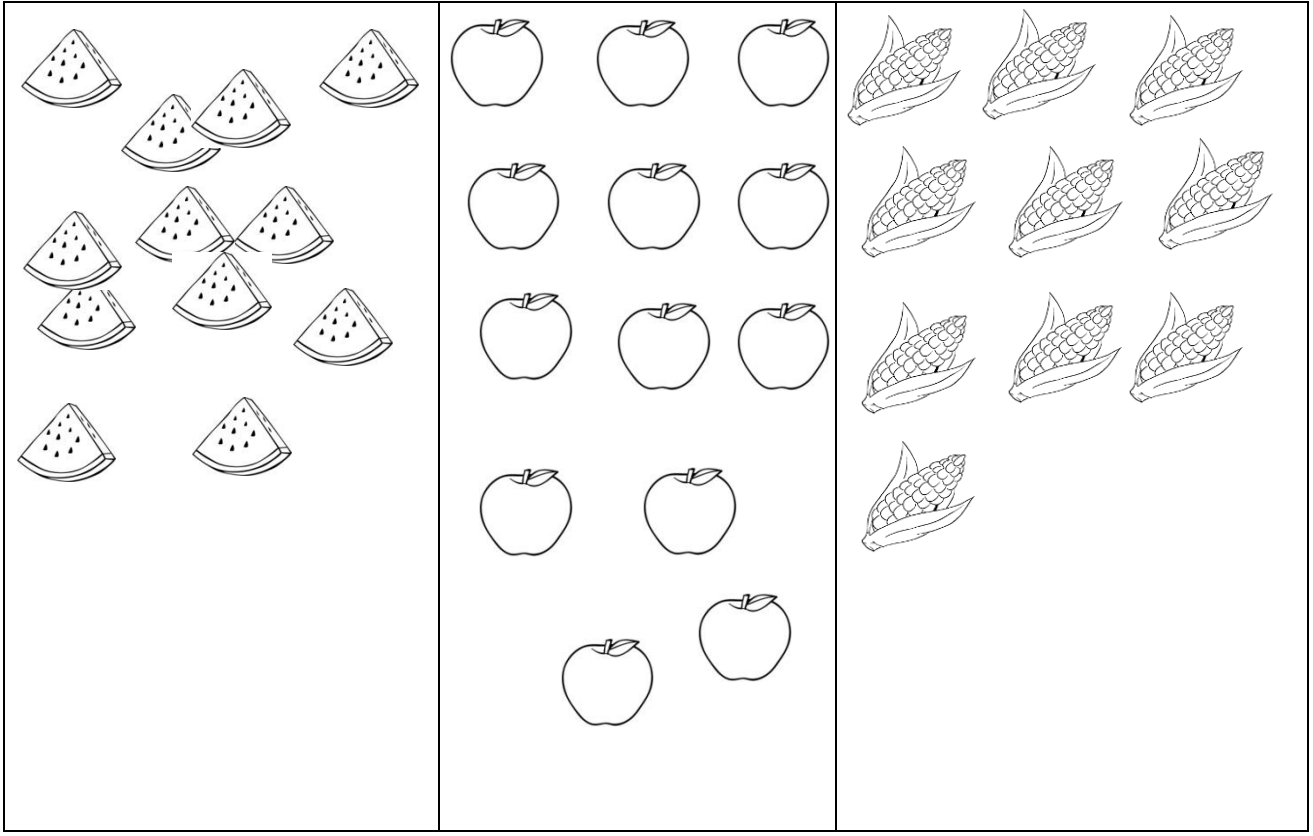

Encierra diez objetos.

Recursos: En esta página del mineduc encuentras más material sobre decenas

https://curriculumnacional.mineduc.cl/estudiante/621/w3-article-18976.html

Evaluación:

Responde las siguientes preguntas en tu cuaderno:

- ¿Cuántas unidades tiene una decena?
- Escribe el número 10
- ¿Cuántos números forman el 10?

Mi opinión:

Explica con tus palabras qué es una decena y una unidad. Escribelo en tu cuaderno.